# OLIMPIADA – ARIA CURRICULARĂ “TEHNOLOGII”
## DOMENIUL INDUSTRIE TEXTILĂ ȘI PIELĂRIE
## Etapa națională 09 aprilie 2026
## Proba practică

**Profil: TEHNIC**
**Domeniul: Industrie textilă și pielărie**
**Clasa: a XII-a**

- **Toate subiectele sunt obligatorii. Se acordă 10 puncte din oficiu.**
- **Timpul efectiv de lucru este de 90 de minute.**

**Subiectul I** **TOTAL: 58 puncte**

**În imaginile de mai jos (notate de la a. la g.) sunt prezentate operații din procesul de producție în confecții. Răspundeți, pe foaia de concurs, următoarelor cerințe:**

**I.1. Pentru fiecare imagine precizați denumirea operației și etapa corespunzătoare a acesteia din procesul de producție.**

| Nr. crt. | Operație | Denumire operație | Denumire etapă |
|---|---|---|---|
| a. | 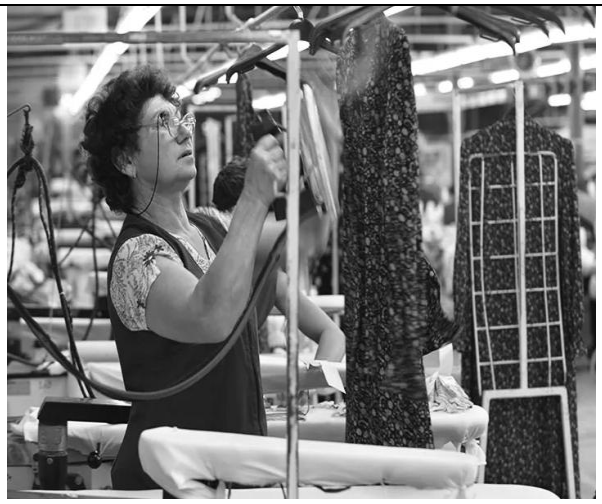 | | |
| b. | 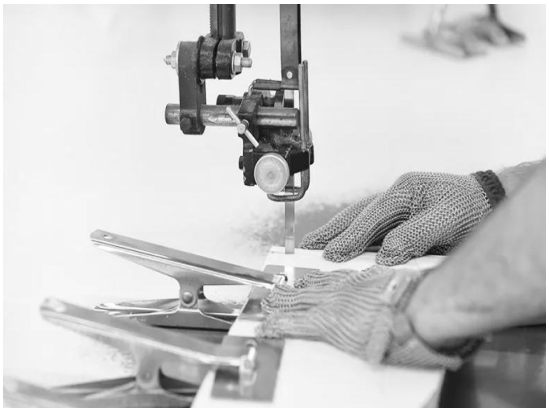 | | |

| | | | |
|---|---|---|---|
| **c.** | 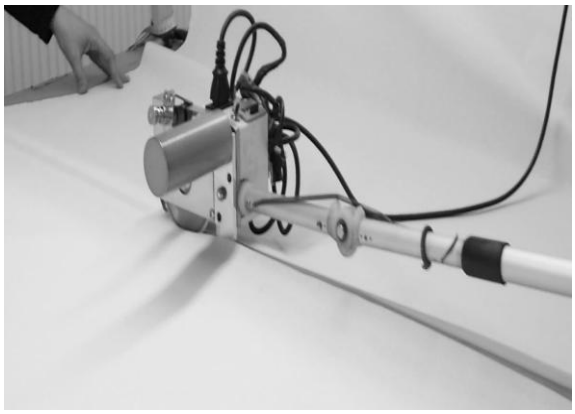 | | |
| **d.** | 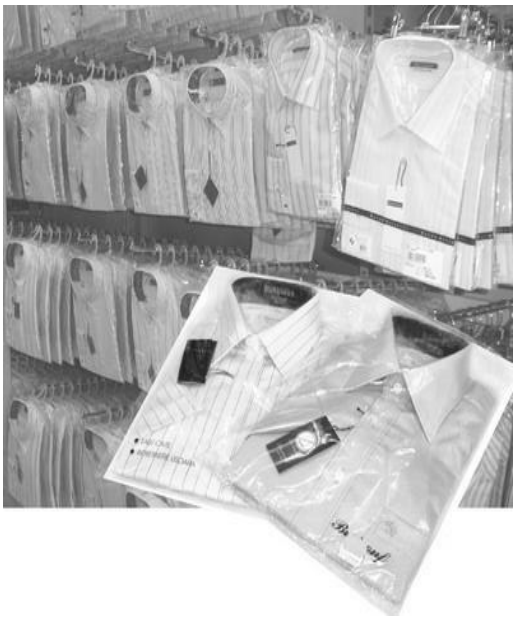 | | |
| **e.** | 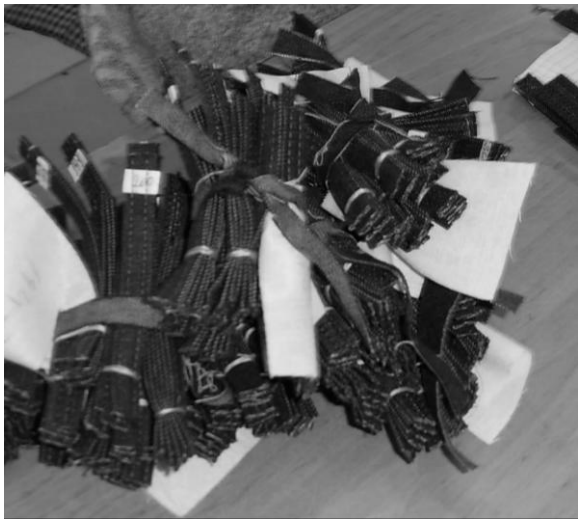 | | |

| | | | |
|---|---|---|---|
| **f.** | 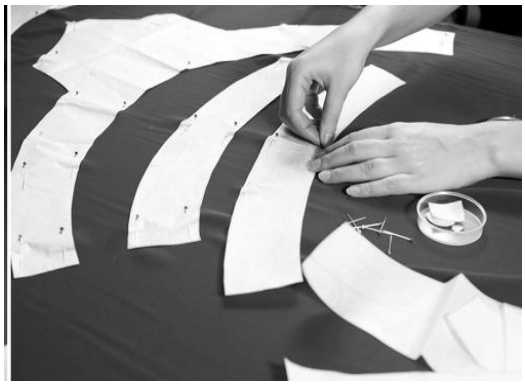 | | |
| **g.** | 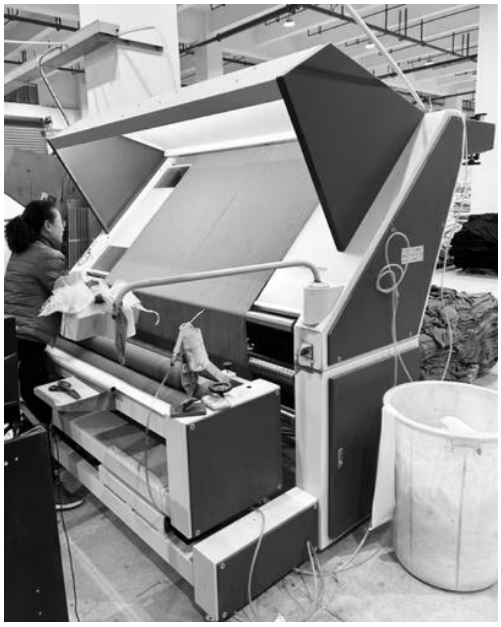 | | |

**I.2. Ordonați, în structură logică, toate operațiile identificate din procesul de producție în confecții.**

**Subiectul II** **TOTAL: 32 puncte**

**În tabelul următor sunt reprezentări ale cusăturilor utilizate în confecțiile textile. Pentru fiecare imagine, precizați pe foaia de concurs, denumirea, numărul de fire din care este obținută cusătura și denumirea mașinii corespunzătoare.**

| Nr. crt. | Reprezentare cusătură | Denumire cusătură | Număr de fire | Denumire mașină |
|---|---|---|---|---|
| II.1 | 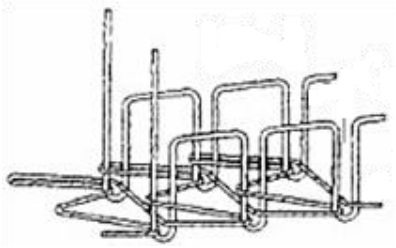 | | | |
| II.2 | 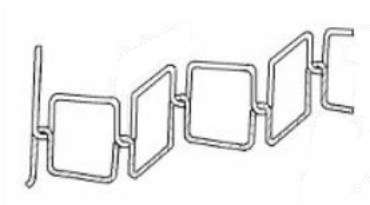 | | | |
| II.3 | 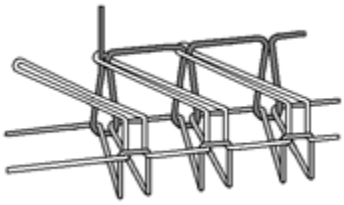 | | | |
| II.4 | 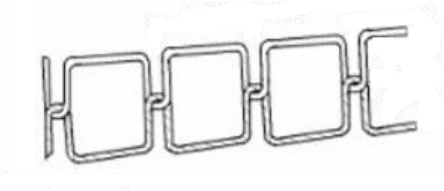 | | | |